História

2º ANO
Professora: Sheila

Lista: 01

Data: 26 / 03 / 2020

Aluno (a): Nº

LINHA DO TEMPO

1-

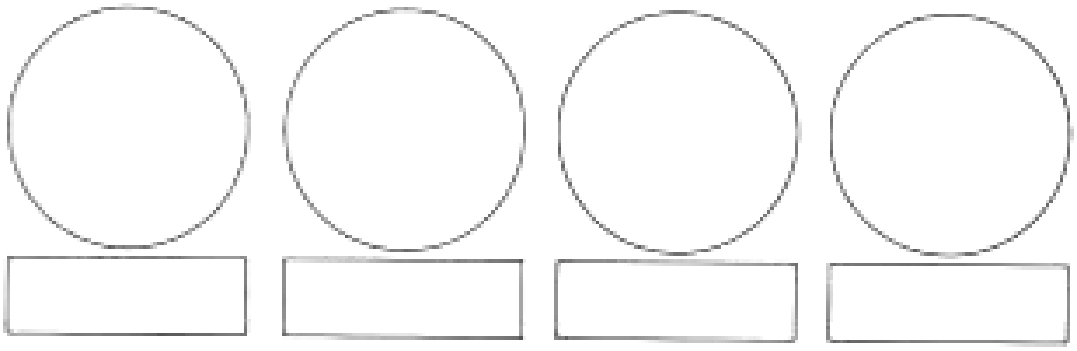

Querido aluno desenhe em cada círculo uma pessoa que mora em sua casa, com idades diferentes e escreva o nome dela abaixo. Depois responda as perguntas.

a) Quem é o mais novo _____

b) Quem é o mais velho _____

c) Quem nasceu primeiro_____

d) Quem nasceu por último_____

2-

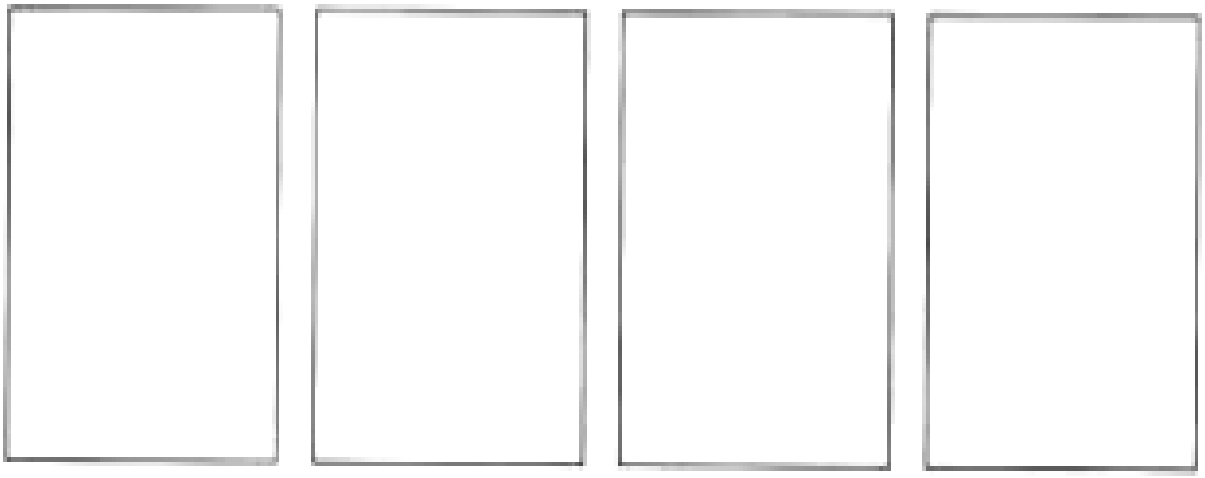

As figuras que estão na folha anexa representam ás várias etapas que uma pessoa passa durante a vida. Recorte as figuras e cole-as na sequencia certa.

3-

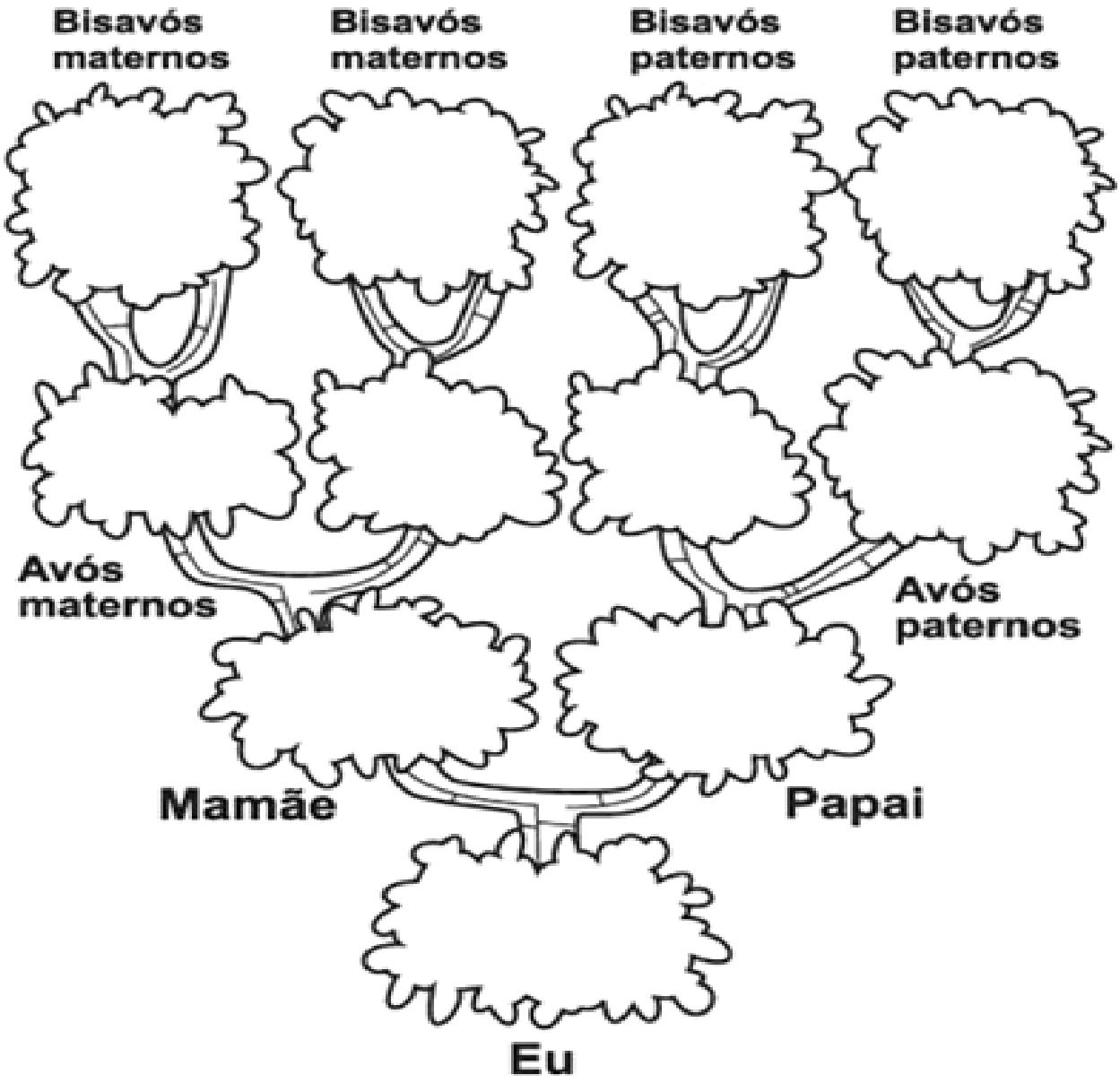

Converse com seus pais e avós e relembre a árvore genealógica. Escreva o nome dos parentes que formam a sua árvore genealógica:

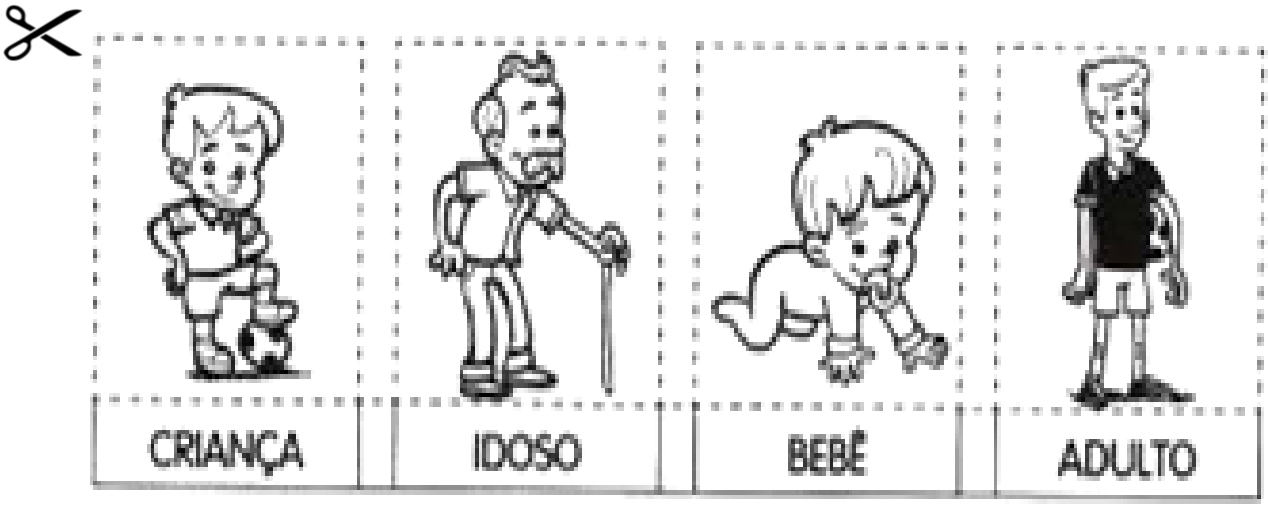

ANEXO

Para recortar e colar na atividade número 2.