Trabalhando gráficos...

1-

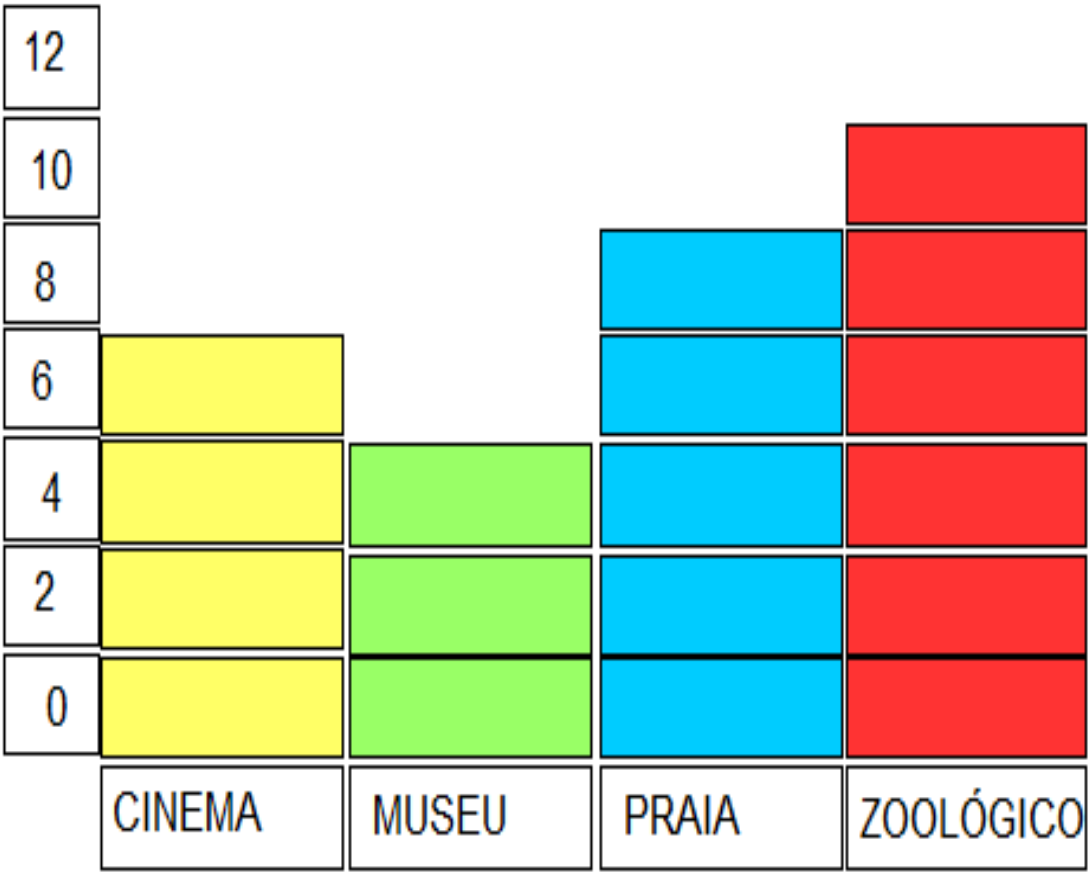

Alguns passeios foram colocados para a escolha de um grupo de amigos.
Veja o gráfico e responda.

PASSEIOS ESCOLHIDOS

A. Qual o passeio menos escolhido? _____

B. Qual o passeio mais escolhido? _____

C. Quantas pessoas participaram da pesquisa? _____

D. Quantas pessoas escolheram a praia? _____

2-

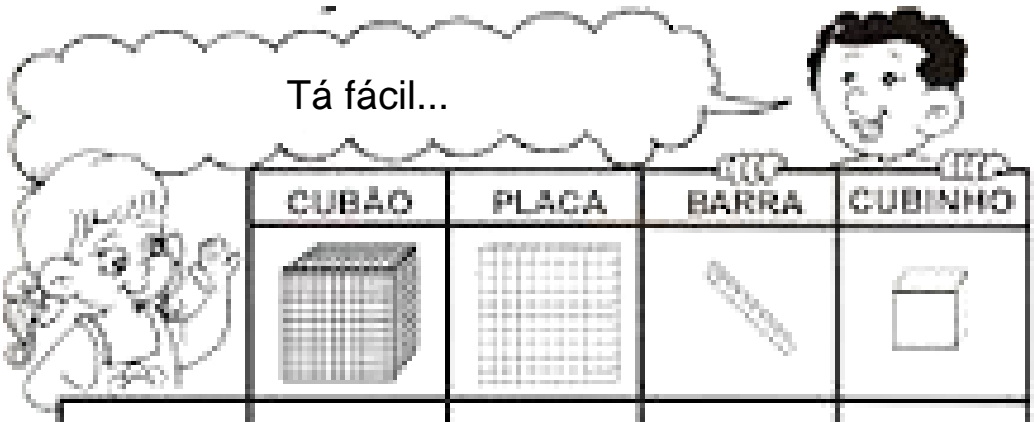

Decomponha no Q. V. L. o número de peças para representar os numerais

	CUBÃO	PLACA	BARRA	CUBINHO
3.643				
5.031				
6.264				
2.789				
4.365				
5.007				
1.380				
684				
7.830				
9.003				

3-

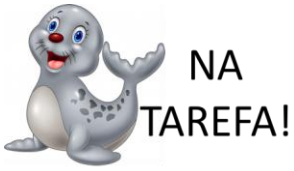

Escreva por extenso:

4679 - _____

_____

543 - _____

_____