MATEMÁTICA

1º ano
Prof. Fernanda e Rebeca

Lista: **19**

Data: 23 / 02 / 2021

Aluno (a): Nº

1-

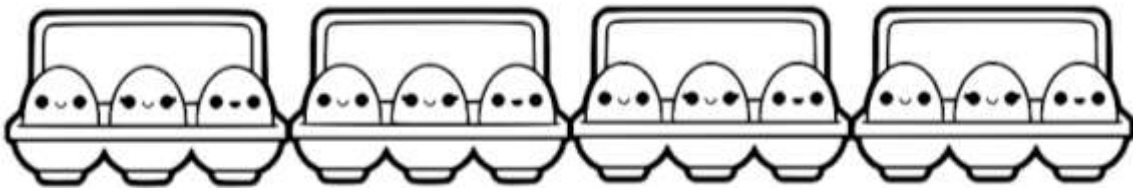

Quanto é **Uma Dúzia**?

Uma Dúzia é o mesmo que **12** unidades.
Observe o desenho abaixo:

Quantos ovos ao todo? ☐

2-

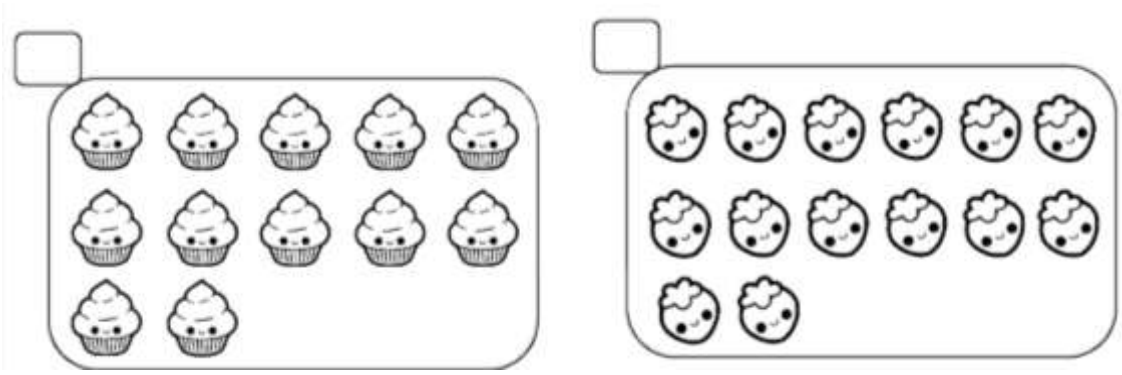

Marque o conjunto que tem Uma Dúzia.

3- Desenhe meia dúzia de ovos.

4-

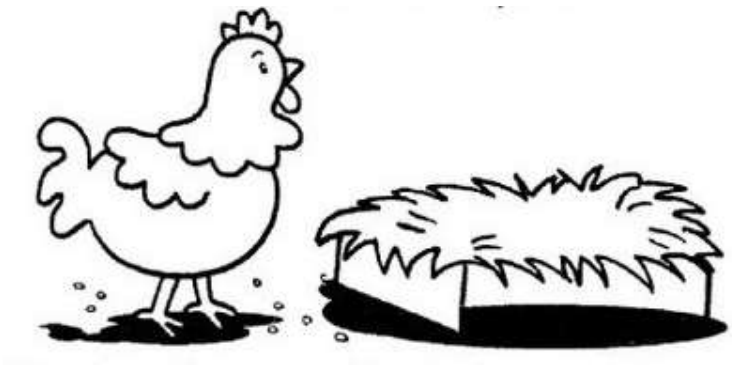

A galinha vai chocar **Uma Dúzia** de ovos. Desenhe os ovos no ninho e complete.

uma dúzia = _____ ovos

5-

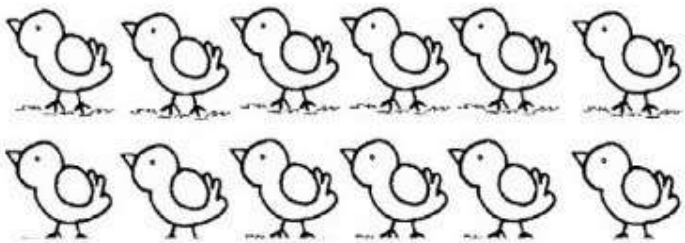

Pinte **Meia Dúzia** de pintinhos e complete.

meia dúzia = _____ pintinhos

6-

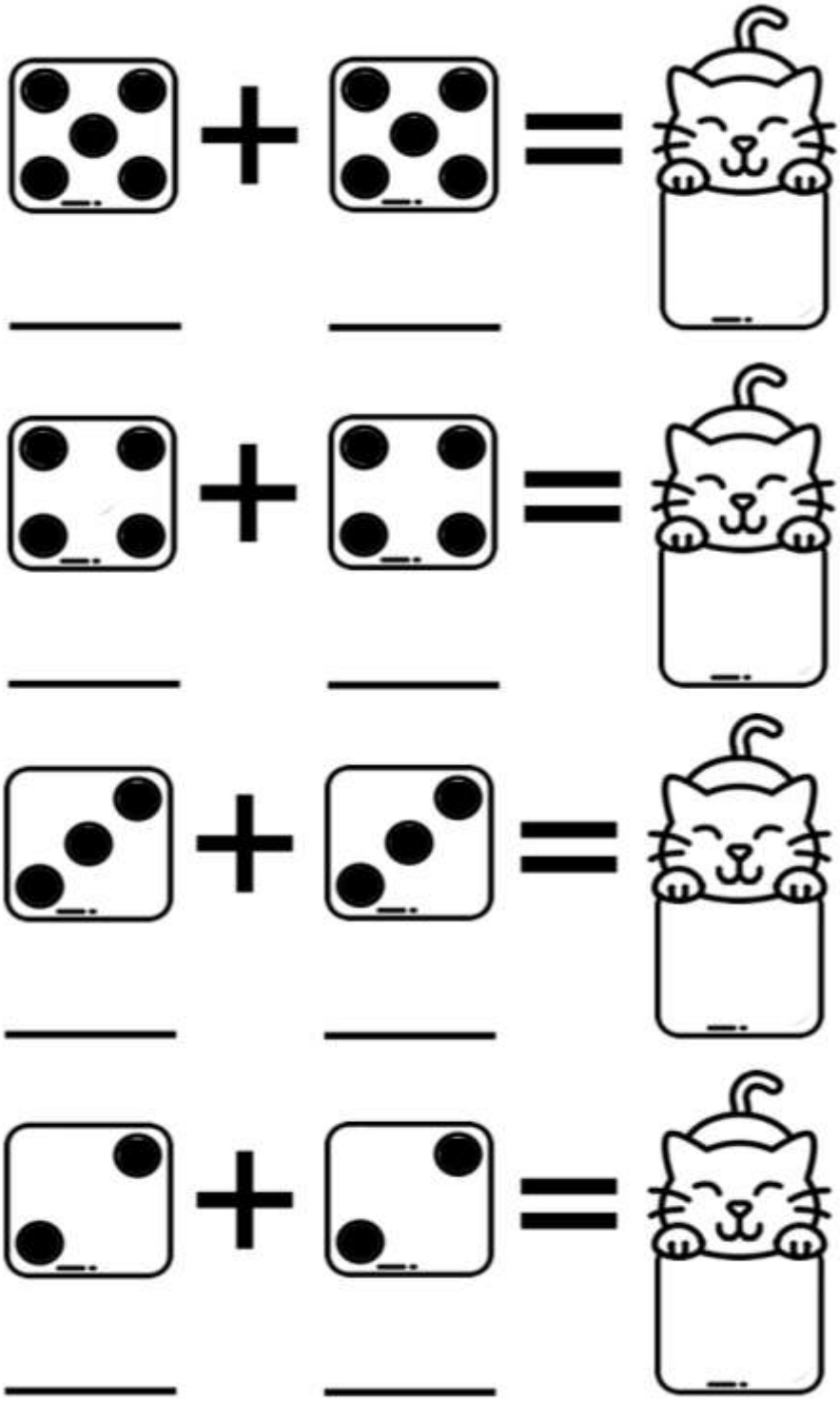

Conte as bolinhas em cada dado, escreva o numeral correspondente no traçinho. Faça a soma.